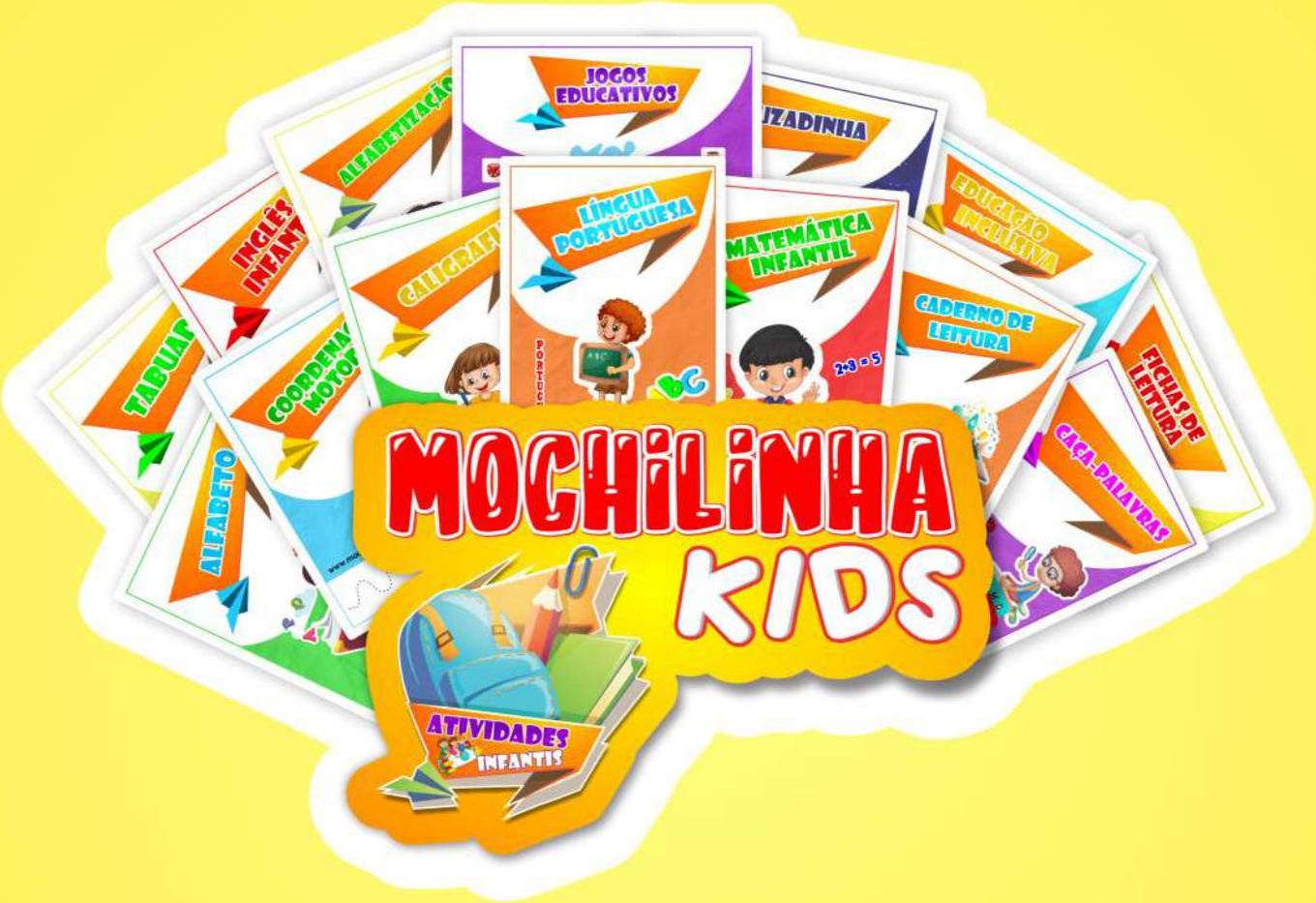

E-BOOK GRATUITO

ALFABETIZAÇÃO

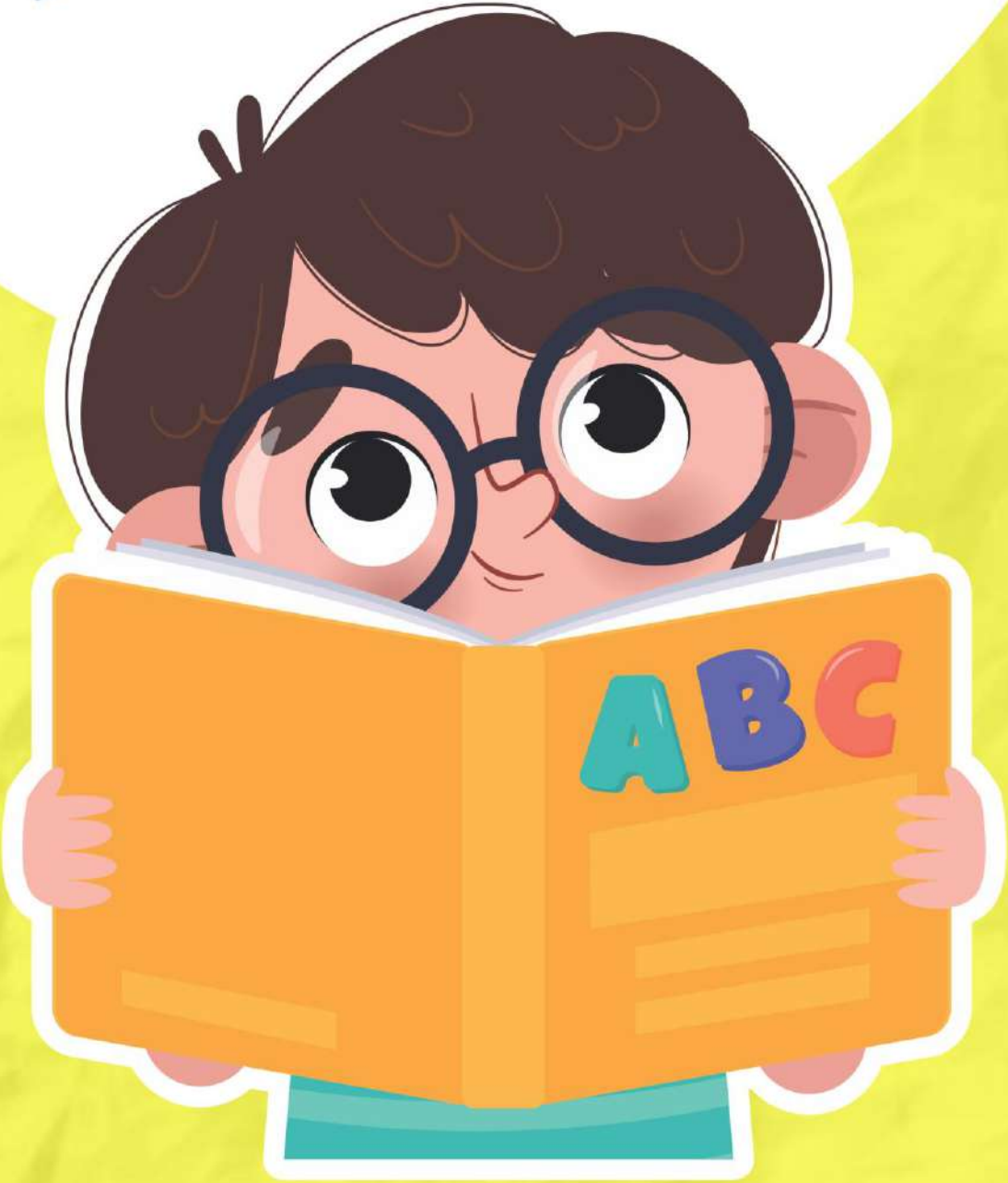

Nome:

Data: / /

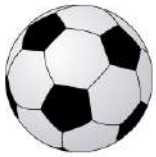

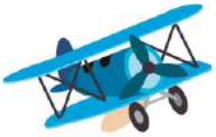

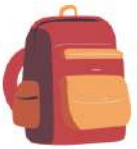

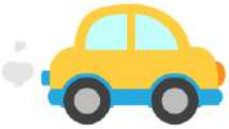

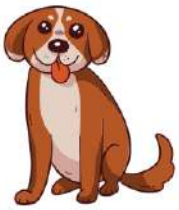

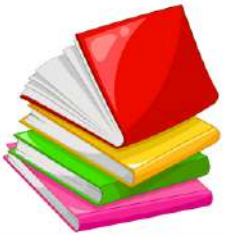

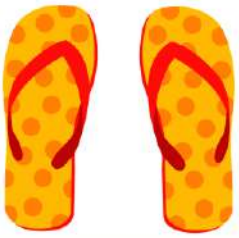

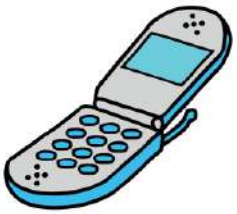

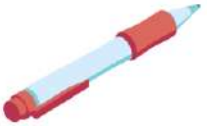

LEIA AS PALAVRAS E ESCREVA O NOME DAS FIGURAS ABAIXO:

BOLA	AVIÃO	MOCHILA
CARRO	CACHORRO	LIVRO
CHINELO	CELULAR	CANETA

Nome:

Data: / /

LEIA AS PALAVRAS ESCRITAS COM **RR**.

CA**RR**O	FE**RR**O	BA**RR**IGA	A**RR**ANHÃO
MO**RR**O	BA**RR**O	TE**RR**A	MU**RR**O

LIGUE AS PALAVRAS ÀS FIGURAS:

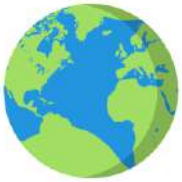

BARRACA

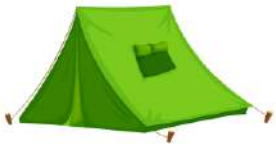

CHURRASCO

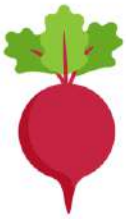

TERRA

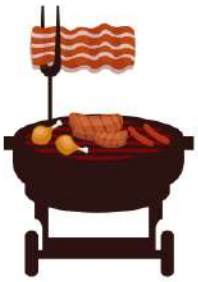

BETERRABA

Nome:

Data: / /

MARQUE UM **X** NA FIGURA QUE ESTÁ FALTANDO UMA METADE:

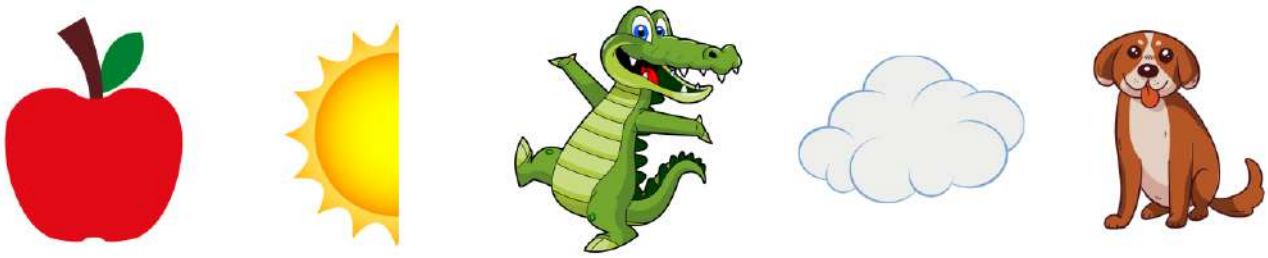

VOCÊ SABIA QUE TAMBÉM É POSSÍVEL SABER A METADE DOS NÚMEROS? VEJA COMO É FÁCIL:

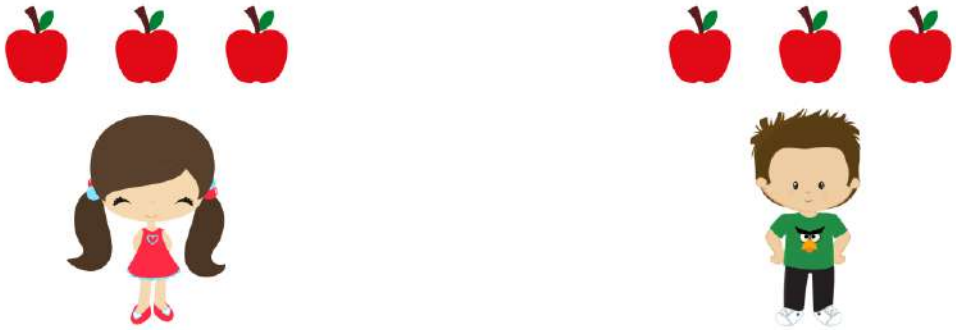

DONA MARIA TINHA 6 MAÇÃS E DIVIDIU COM SEUS 2 NETOS.

COM QUANTAS MAÇÃS CADA NETO FICOU?

ENTÃO A METADE DE 6 É:

ALFABETO

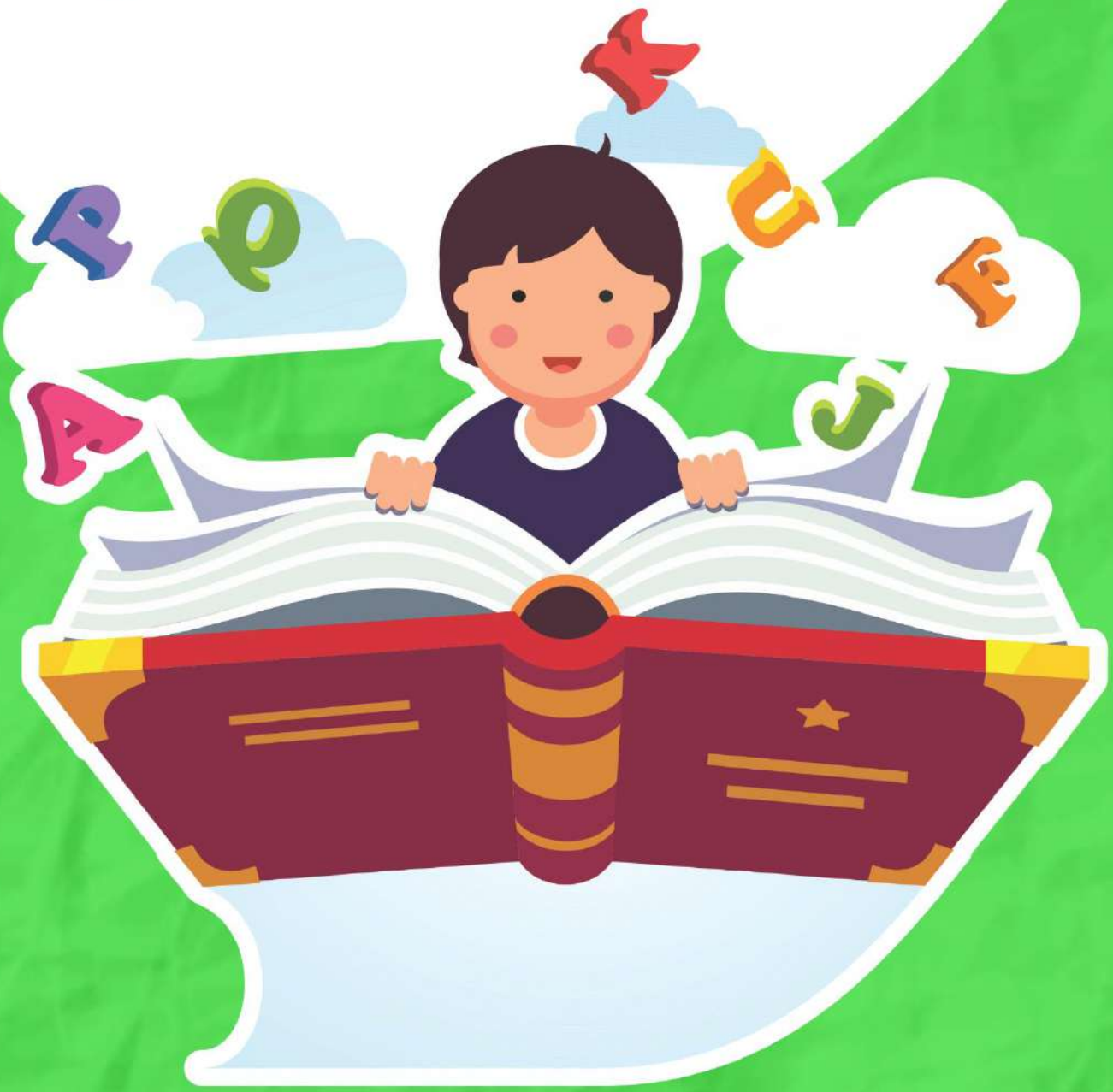

Nome:

Data: / /

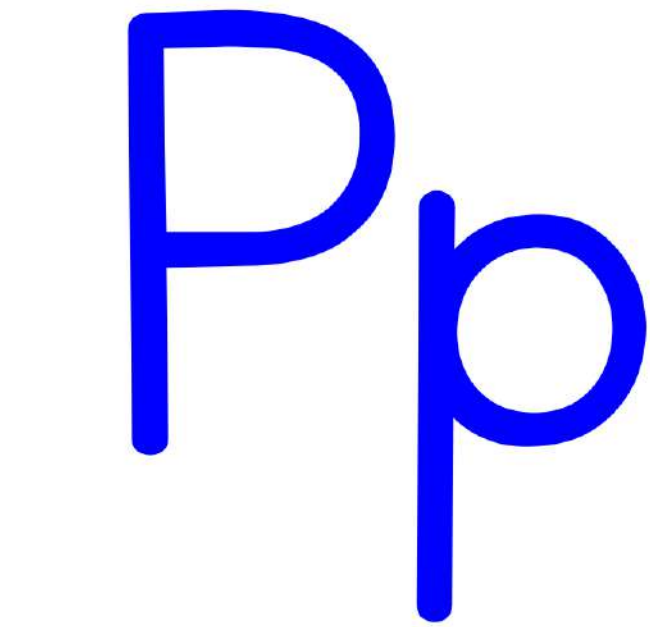

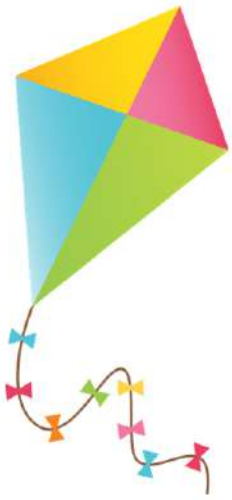

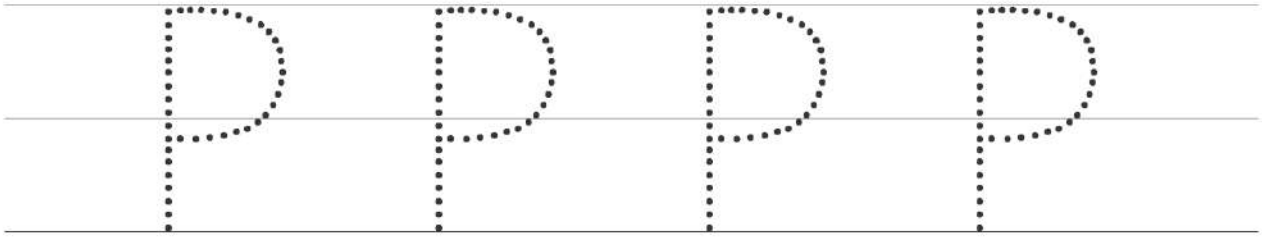

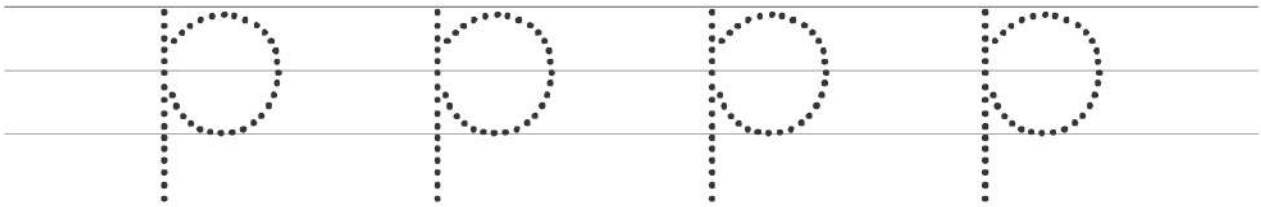

PINTE AS **MAIÚSCULAS** DE **VERDE**
PINTE AS **MINÚSCULAS** DE **VERMELHO**

p	P	p	P	P	p	P	p	P

Nome:

Data: / /

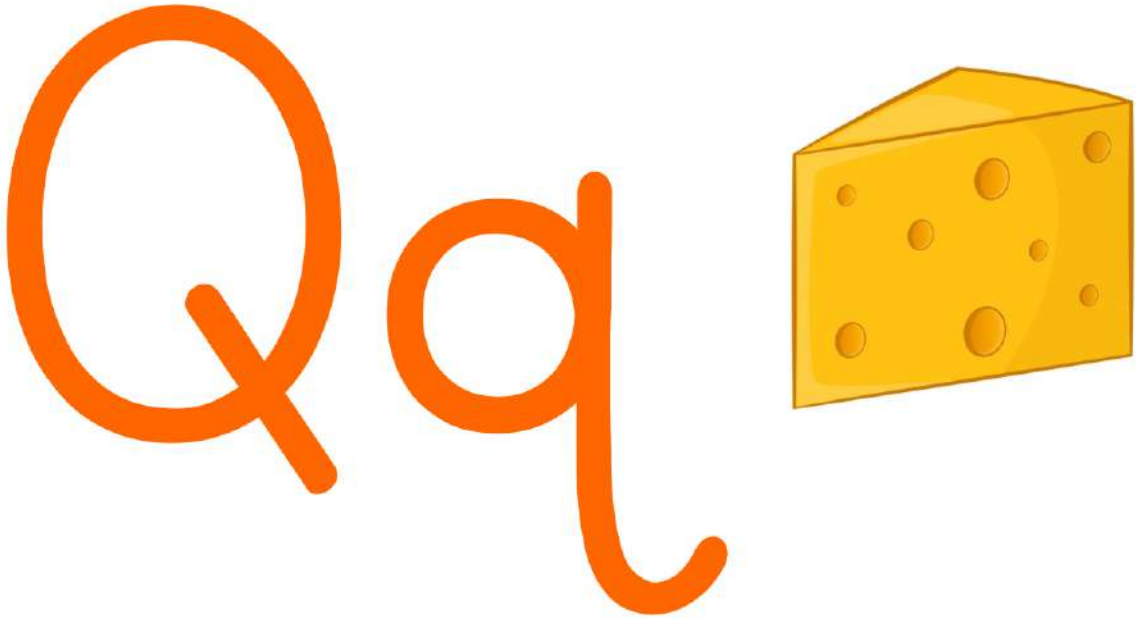

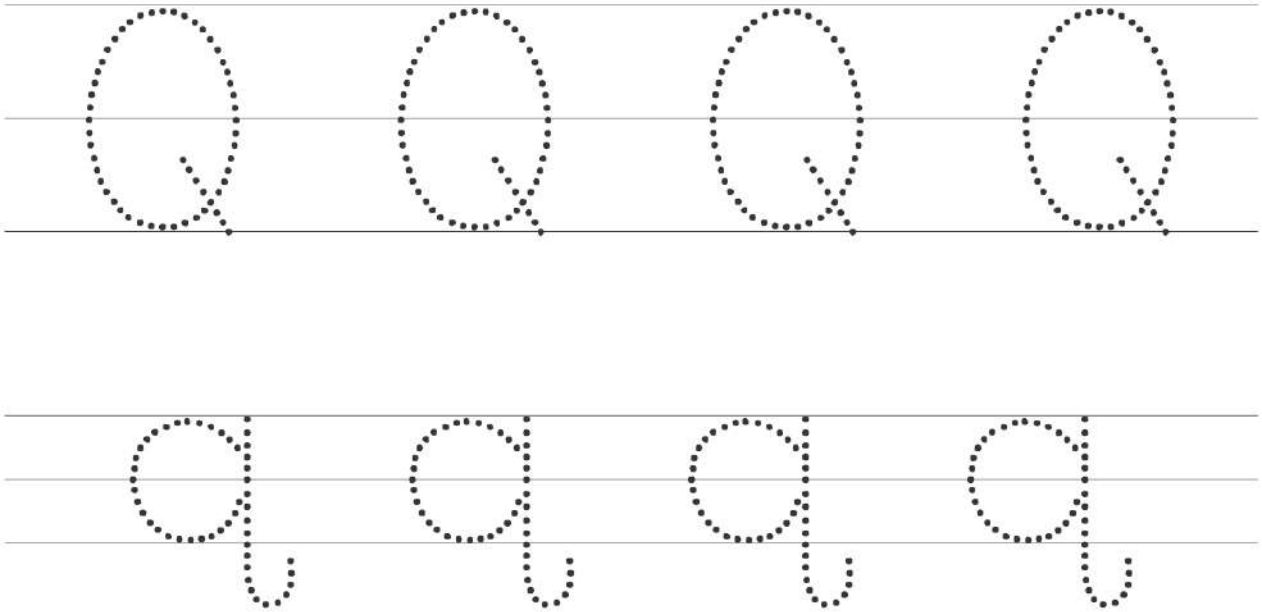

PINTE AS **MAIÚSCULAS** DE **VERDE**
PINTE AS **MINÚSCULAS** DE **VERMELHO**

Q	Q	q	Q	Q	q	q	Q	q

Nome:

Data: / /

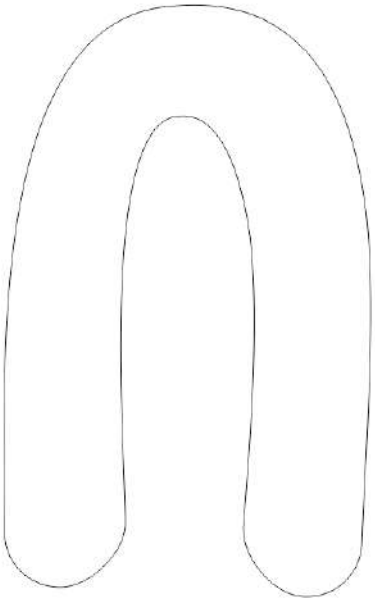

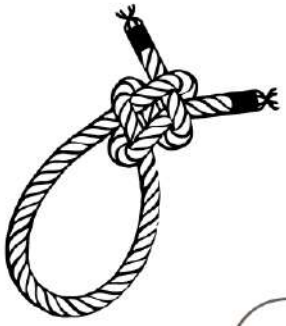

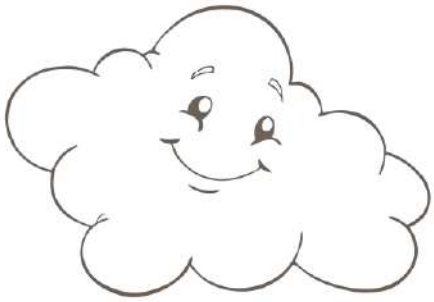

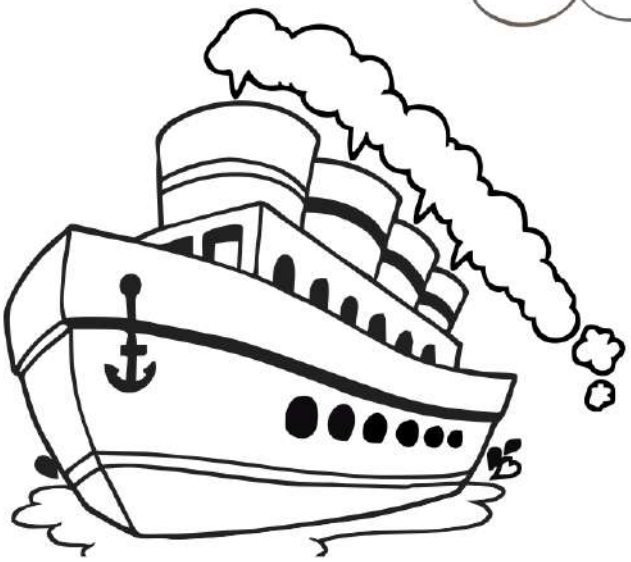

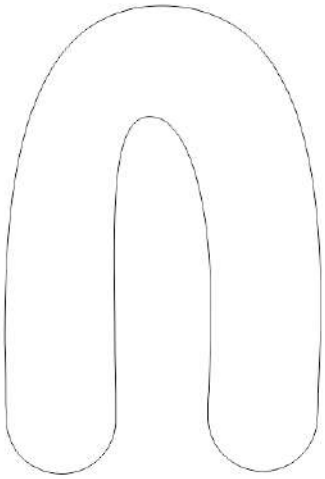

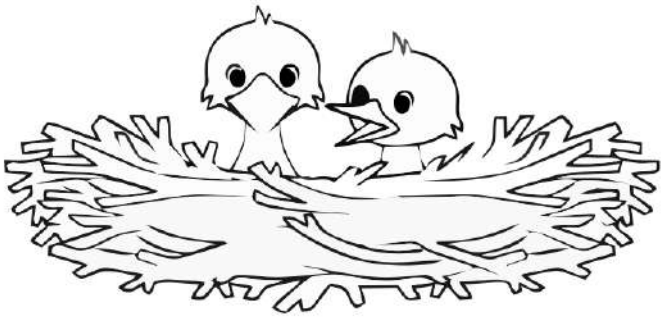

PINTE BEM BONITO AS LETRAS E AS IMAGENS:

LÍNGUA PORTUGUESA

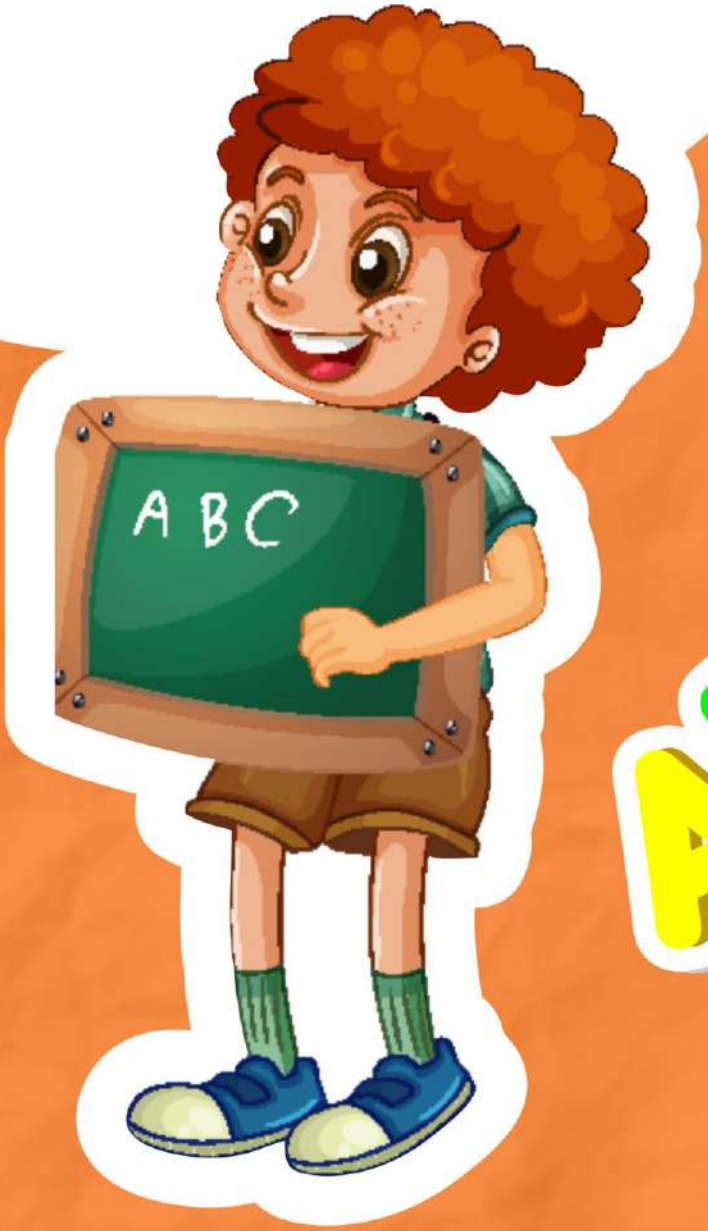

PORTUGUÊS

ABC

Nome:

Data: / /

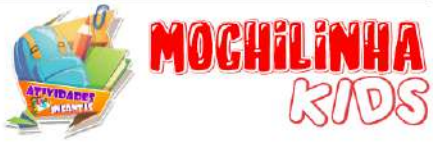

SEPARE AS PALAVRAS EM SÍLABAS:

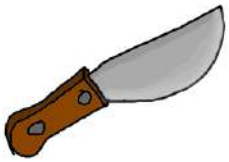

FACA

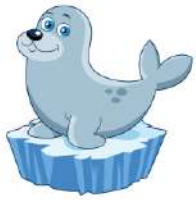

FOCA

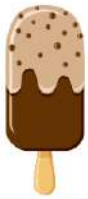

PICOLÉ

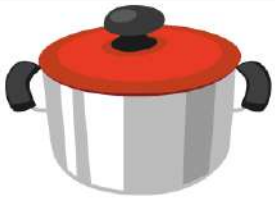

PANELA

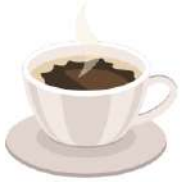

XÍCARA

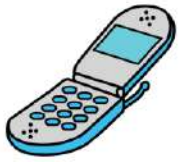

TELEFONE

Nome:

Data: / /

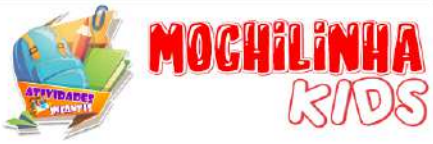

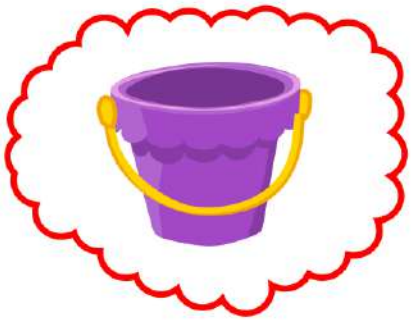

ASSINALE O NOME DAS FIGURAS:

BALDE

CASA

RODA

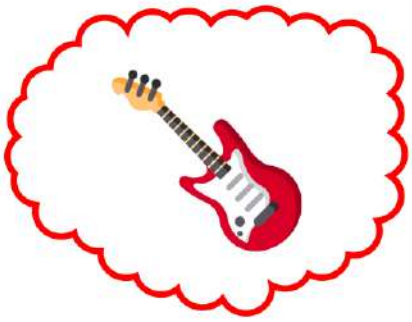

ESTRELA

GUITARRA

PEIXE

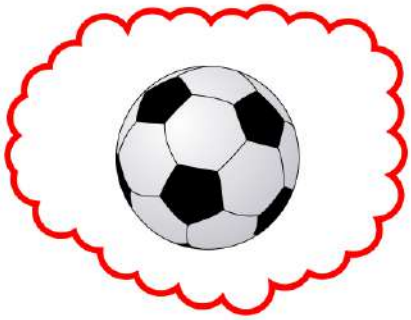

BOLA

PIPA

BALDE

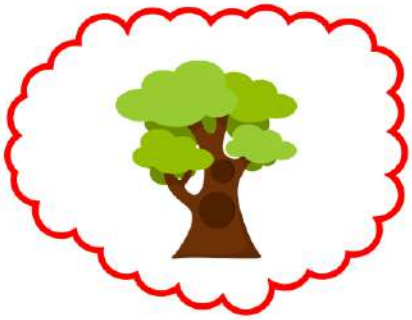

NAVIO

ÁRVORE

BANANA

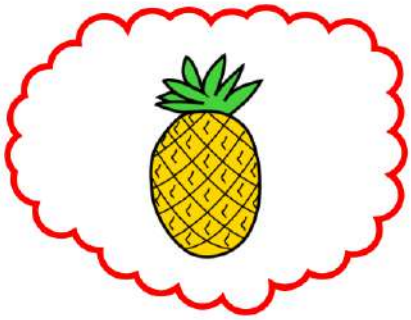

LARANJA

CARRO

ABACAXI

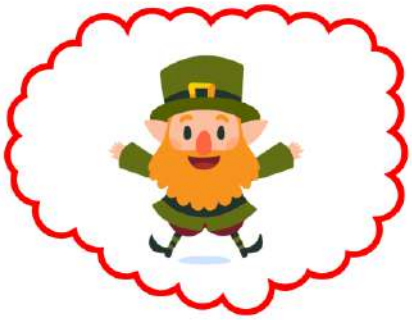

DUENDE

CAIXA

PAPEL

MATEMÁTICA INFANTIL

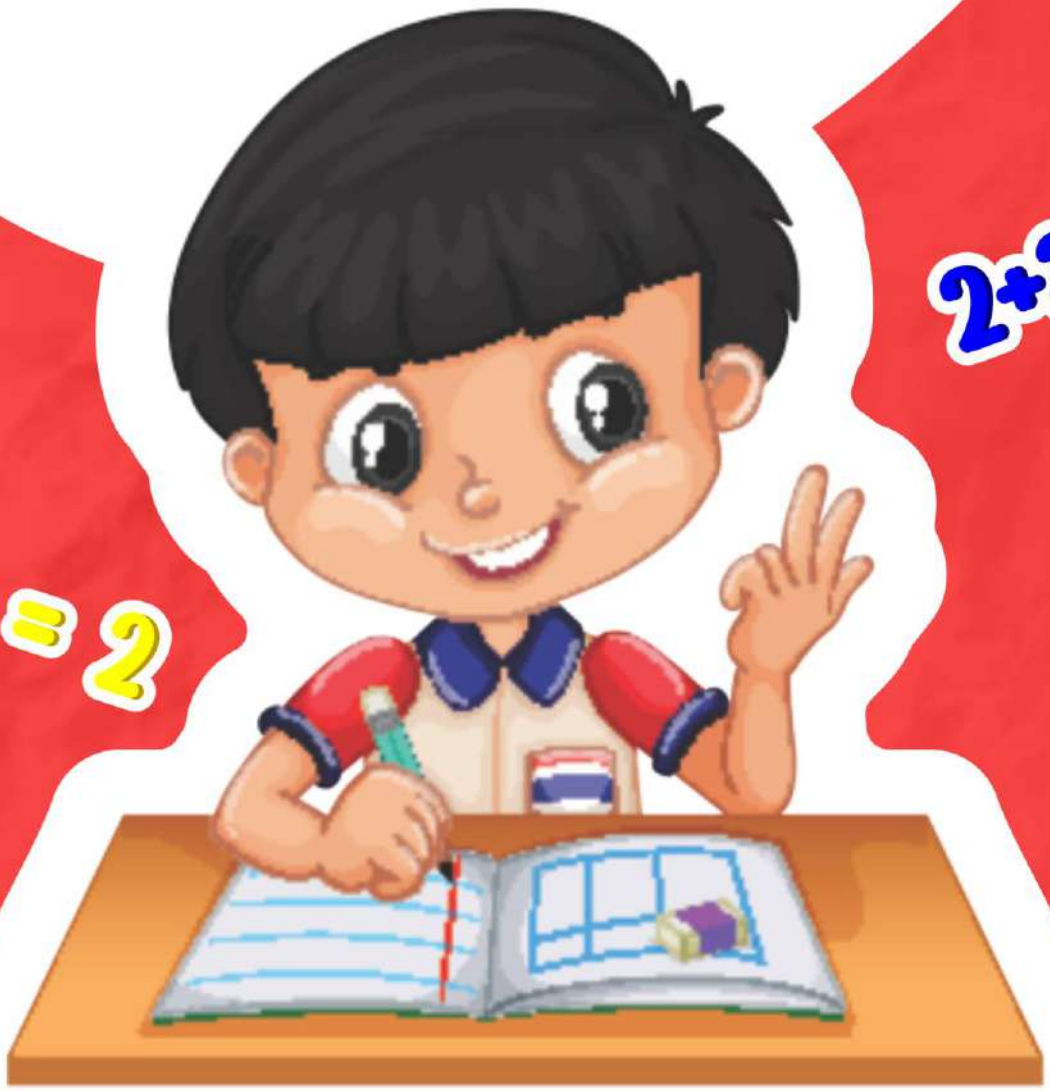

2+3 = 5

4-2 = 2

Nome:

Data: / /

01)

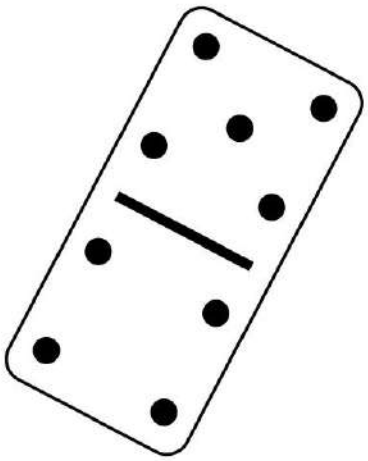

Some quantos pontinhos existem nessa peça de dominó e responda:

a) 9 pontinhos

b) 8 pontinhos

c) 7 pontinhos

d) 5 pontinhos

02)

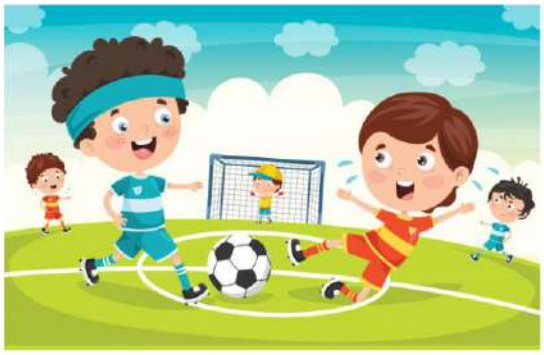

Dois times se enfrentavam em um partida de futebol, o time **A** fez **3 gols** no primeiro tempo da partida e o time **B** fez **1 gol**. Quantos gols o time **B** precisará fazer no segundo tempo para ganhar o jogo?

a) 0 gols

b) 1 gols

c) 2 gols

d) 3 gols

03)

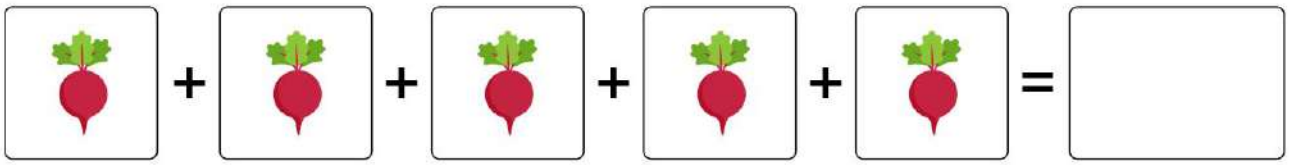

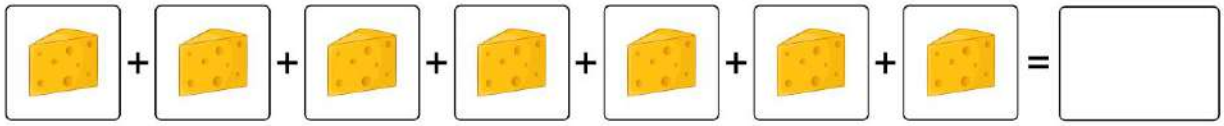

Some a quantidade dos alimentos:

Nome:

Data: / /

01)

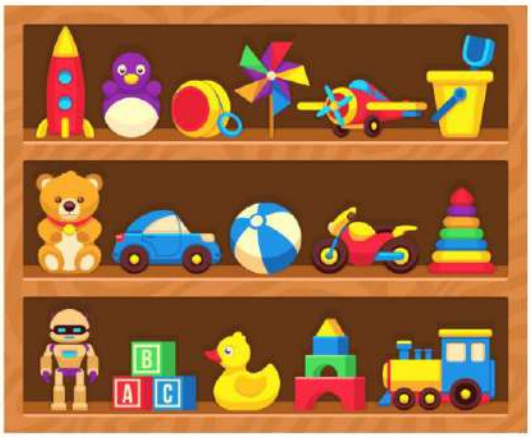

Observe a estante de brinquedos e responda:

Quantos brinquedos têm na estante?

- [ ] **20 brinquedos**
- [ ] **18 brinquedos**
- [ ] **16 brinquedos**

02)

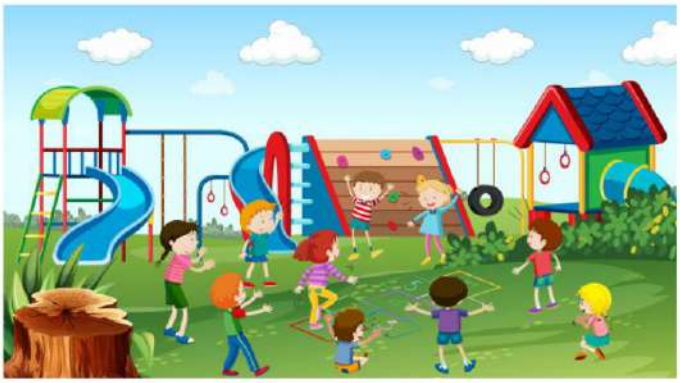

Observe a cena e responda:

Existem quantas crianças?

- [ ] **12 crianças**
- [ ] **10 crianças**
- [ ] **14 crianças**

03) Complete a sequência:

1 ( ) ( ) ( ) 5

( )

7 ( ) ( ) 10 ( )

Nome:

Data: / /

01) Resolva as continhas:

20 + 6 =	14 - 2 =	16 + 4 =	11 - 8 =
19 + 4 =	8 - 2 =	18 + 9 =	20 - 10 =

02)

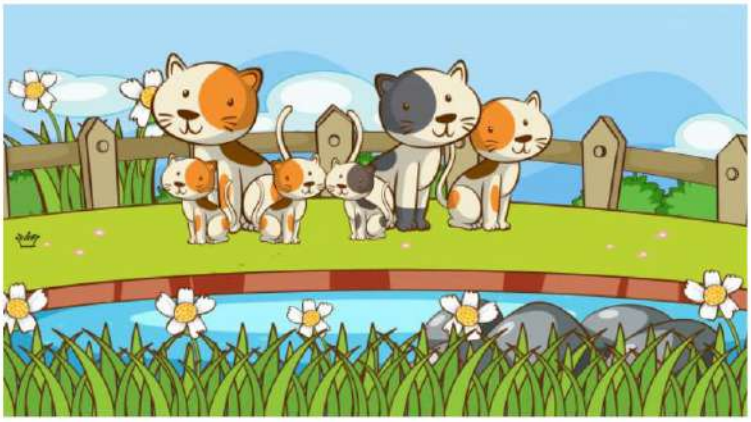

Observe a cena e responda:

Quantos gatinhos têm na imagem?

_____

CADERNO DE LEITURA

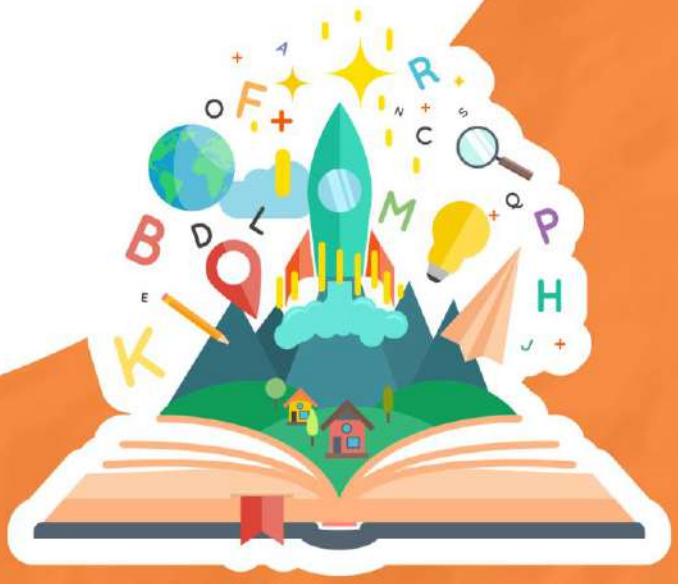

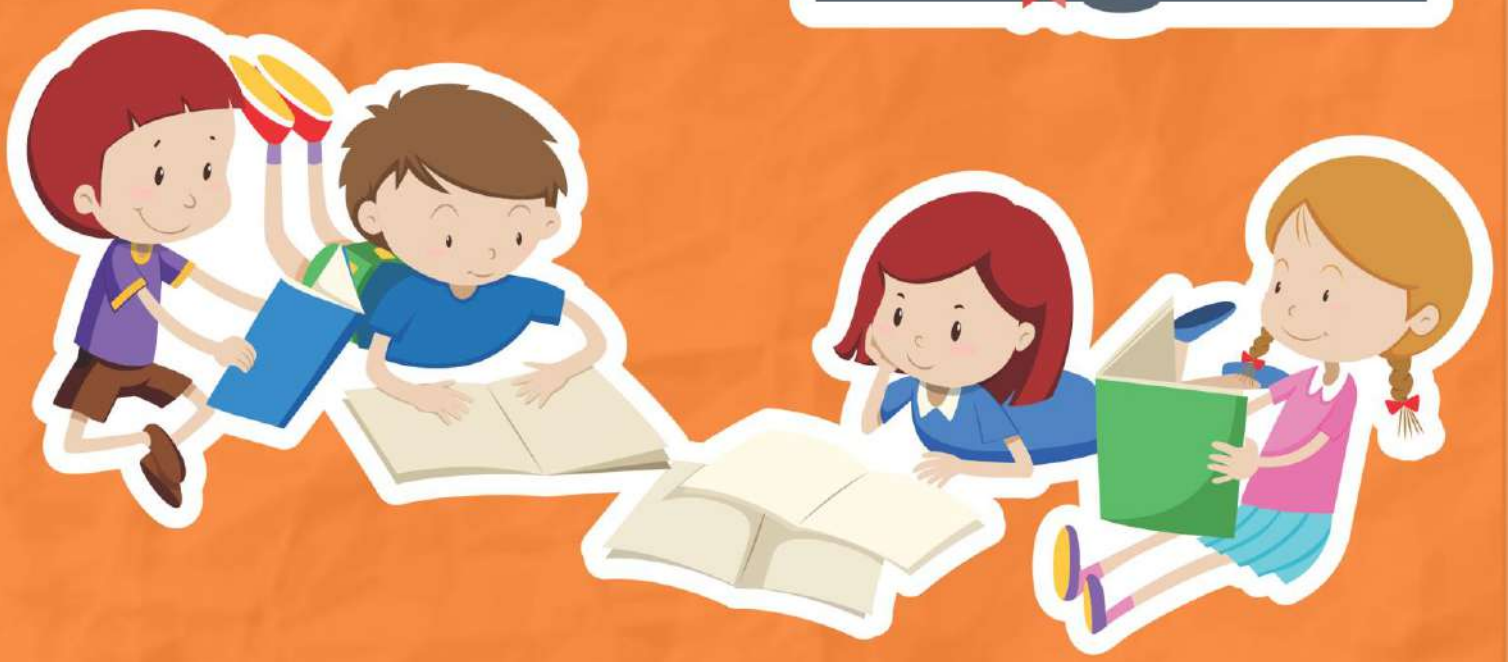

Nome:

Data: / /

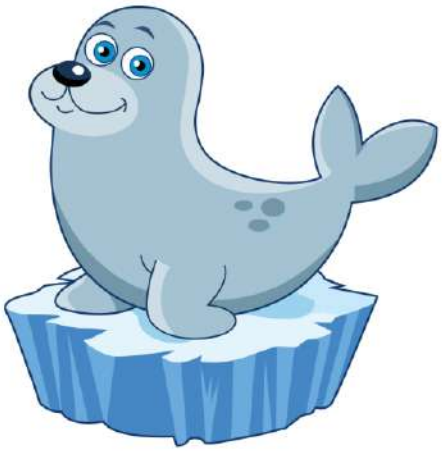

FOCA

PINTE O QUADRINHO COM O NOME: **FOCA**

FARINHA	FEIJÃO	FACA
FOGUEIRA	FORTE	FAÍSCA
FITA	FARDA	FOCA

Ƒ - f - F - f

Ƒa - Ƒe - Ƒi - Ƒo - Ƒu

fa - fe - fi - fo - fu

Fa - Fe - Fi - Fo - Fu

fa - fe - fi - fo - fu

A foca é muito linda.

Nome:

Data: / /

MOCHILINHA KIDS

ABELHA GINA

GINA É UMA LINDA ABELHA.
ELA GOSTA DE VOAR OS
CAMPOS DE OLIVEIRAS.

TODOS DA COLMEIA GOSTAM
DE GINA, ELA É MUITO DIVERTIDA
E ATENCIOSA COM TODOS.

TODOS OS DIAS PELA MANHÃ
GINA SAI DA COLMEIA E VAI
EM DIREÇÃO AOS CAMPOS
DE OLIVEIRAS QUE FICAM BEM
PRÓXIMOS A COLMEIA.

Nome:

Data: / /

MOCHILINHA KIDS

CASA DE VOVÓ

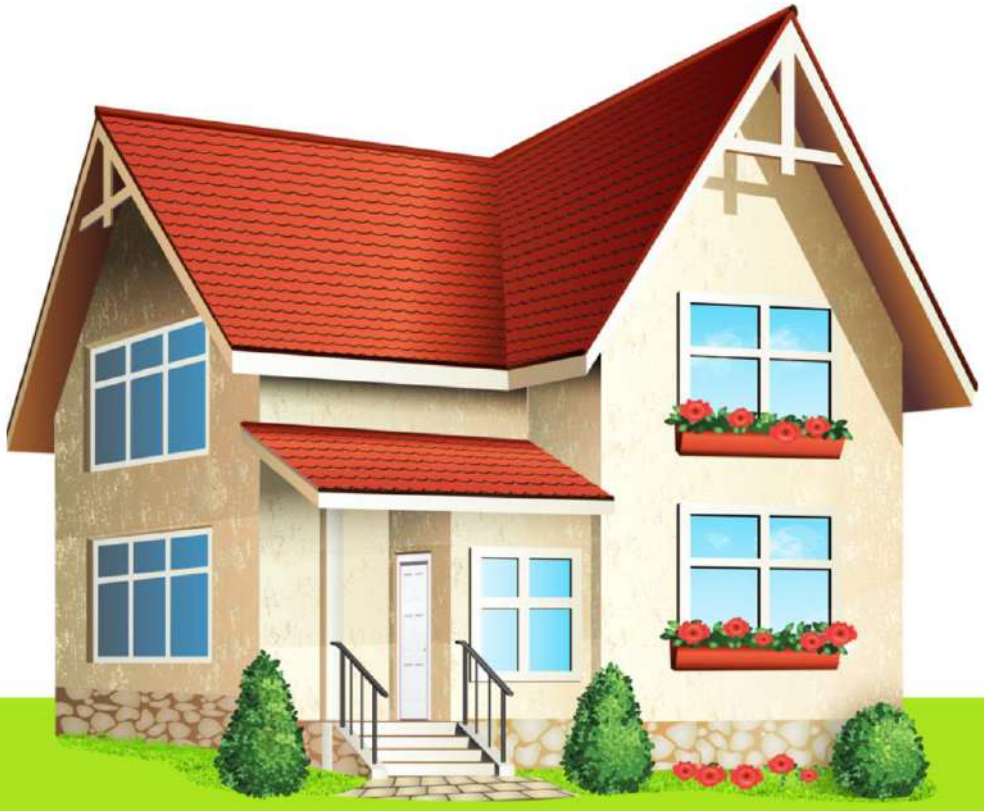

A CASINHA DA VOVÓ.

CERCADINHA DE CIPÓ.

O CAFÉ ESTÁ DEMORANDO,
COM CERTEZA NÃO TEM PÓ.

CRUZADINHA

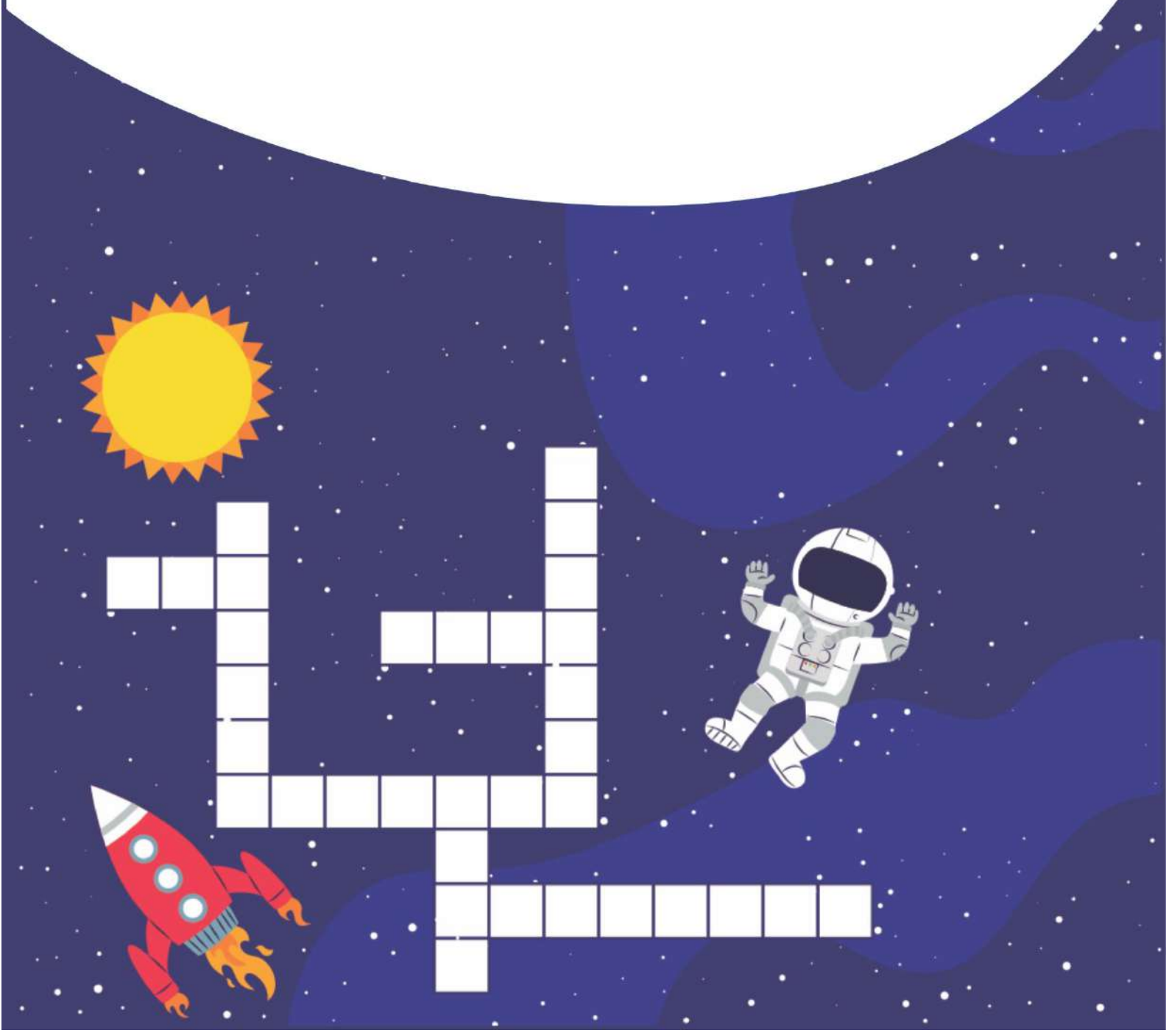

Nome:

Data: / /

MOCHILINHA KIDS

COMPLETE A CRUZADINHA

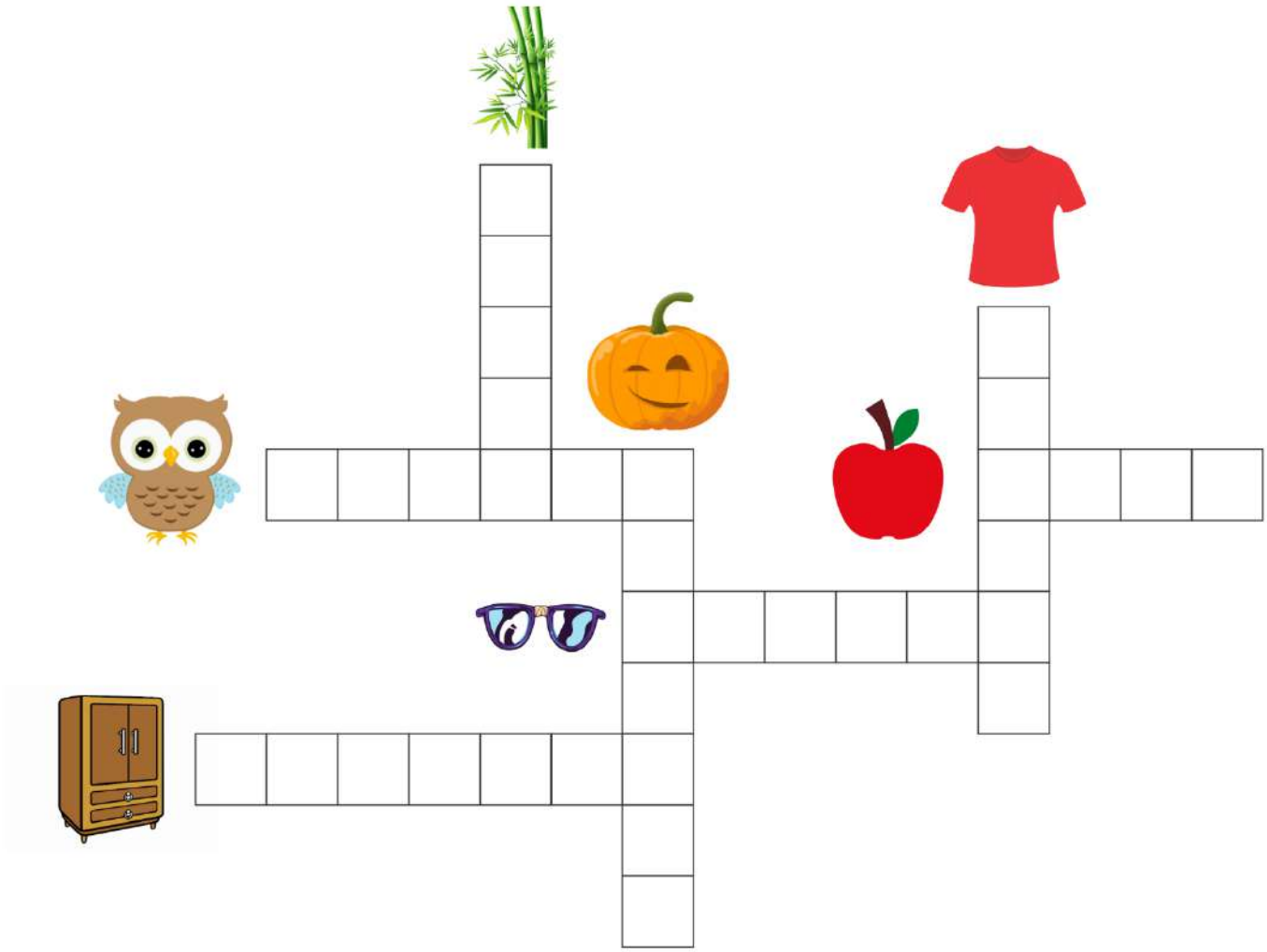

EDUCAÇÃO INCLUSIVA

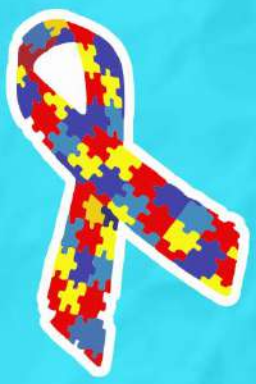

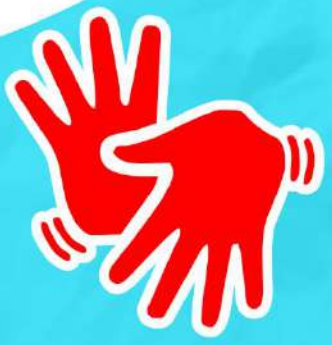

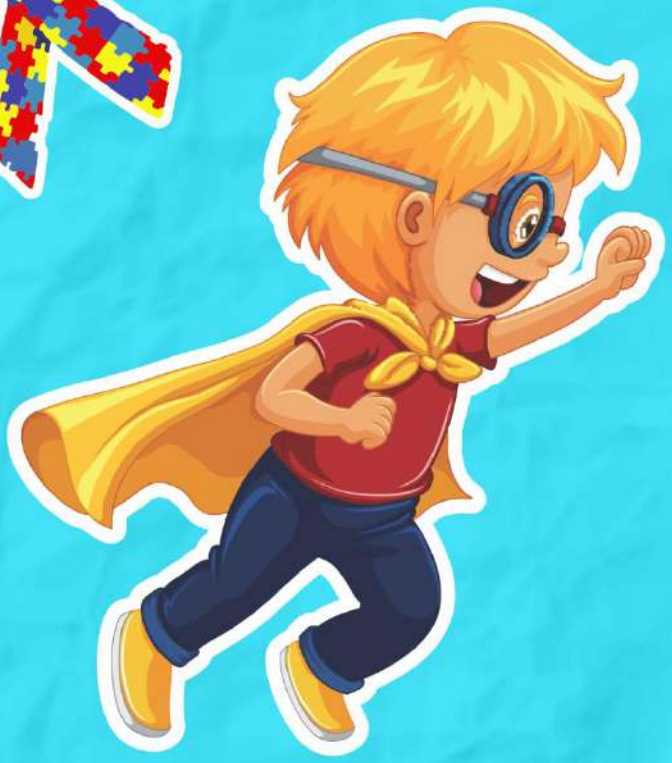

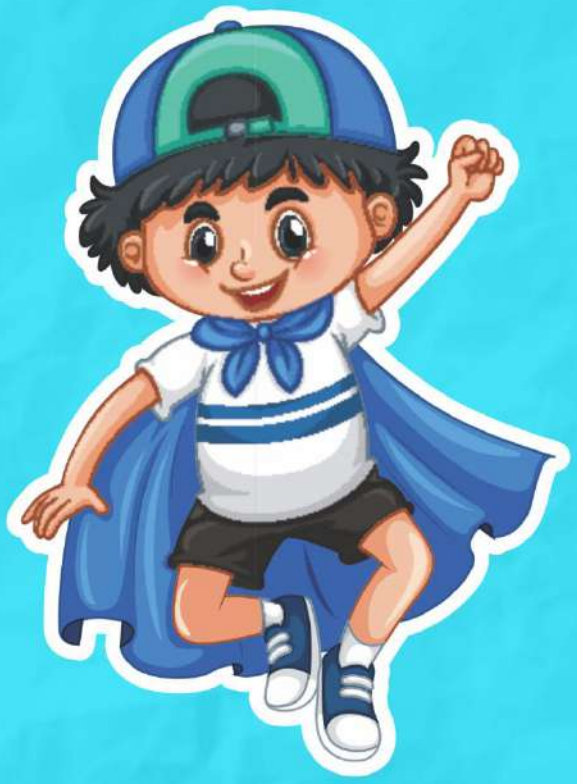

Nome:

Data: / /

MOCHILINHA KIDS

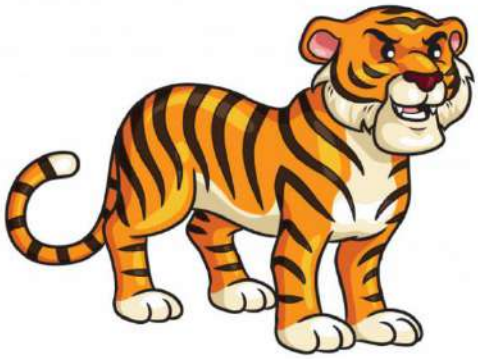

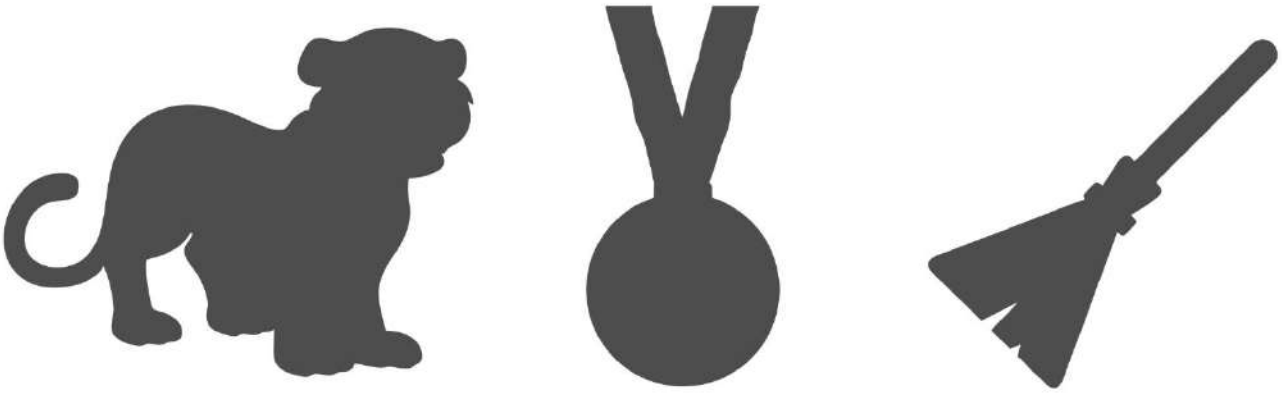

CIRCULE A SOMBRA CORRETA DO ELEMENTO DESTACADO:

CAÇA-PALAVRAS

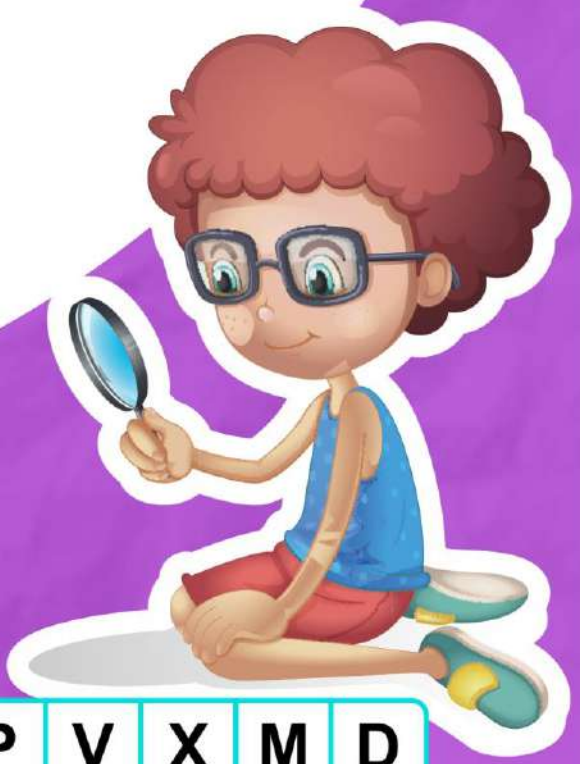

X	Z	C	J	N	C	V	J	P	V	X	M	D
C	A	Ç	A	-	P	A	L	A	V	R	A	S
X	Q	E	D	F	T	W	X	Z	P	X	K	C
T	K	O	G	H	D	W	Y	H	Z	D	L	I
J	J	K	L	D	L	S	W	H	Q	G	F	G
Y	T	W	G	D	Z	X	B	P	Ç	K	N	M

Nome:

Data: / /

MOCHILINHA KIDS

Caça-palavras

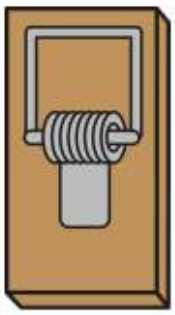

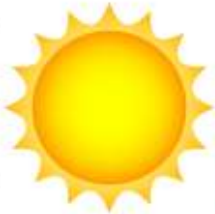

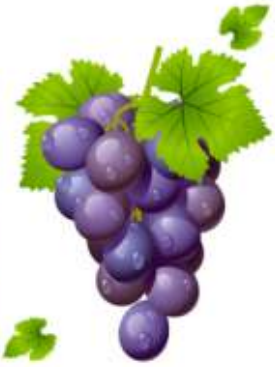

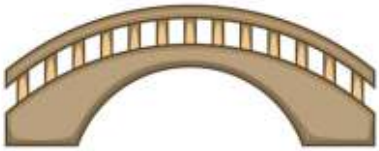

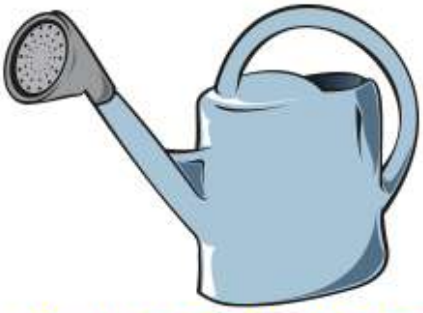

PONTE - REGADOR - SOL
UVA - RATOEIRA

Z	G	U	Z	J	F	K	M	D	R	S	D	Y
K	J	L	Z	K	H	R	Z	T	E	N	R	J
T	S	O	L	V	T	P	T	K	G	M	Z	R
P	K	G	S	M	D	H	N	D	A	S	U	P
H	R	F	T	E	G	T	F	T	D	D	G	H
T	Z	K	H	R	U	K	K	H	O	M	F	T
K	P	T	T	P	V	Z	T	T	R	M	K	K
Z	O	P	K	G	A	U	P	K	G	R	T	P
U	N	T	K	P	K	G	R	F	V	T	P	T
G	T	T	J	U	R	F	J	L	Z	K	H	R
F	E	H	J	F	R	A	T	O	E	I	R	A

INGLÊS INFANTIL

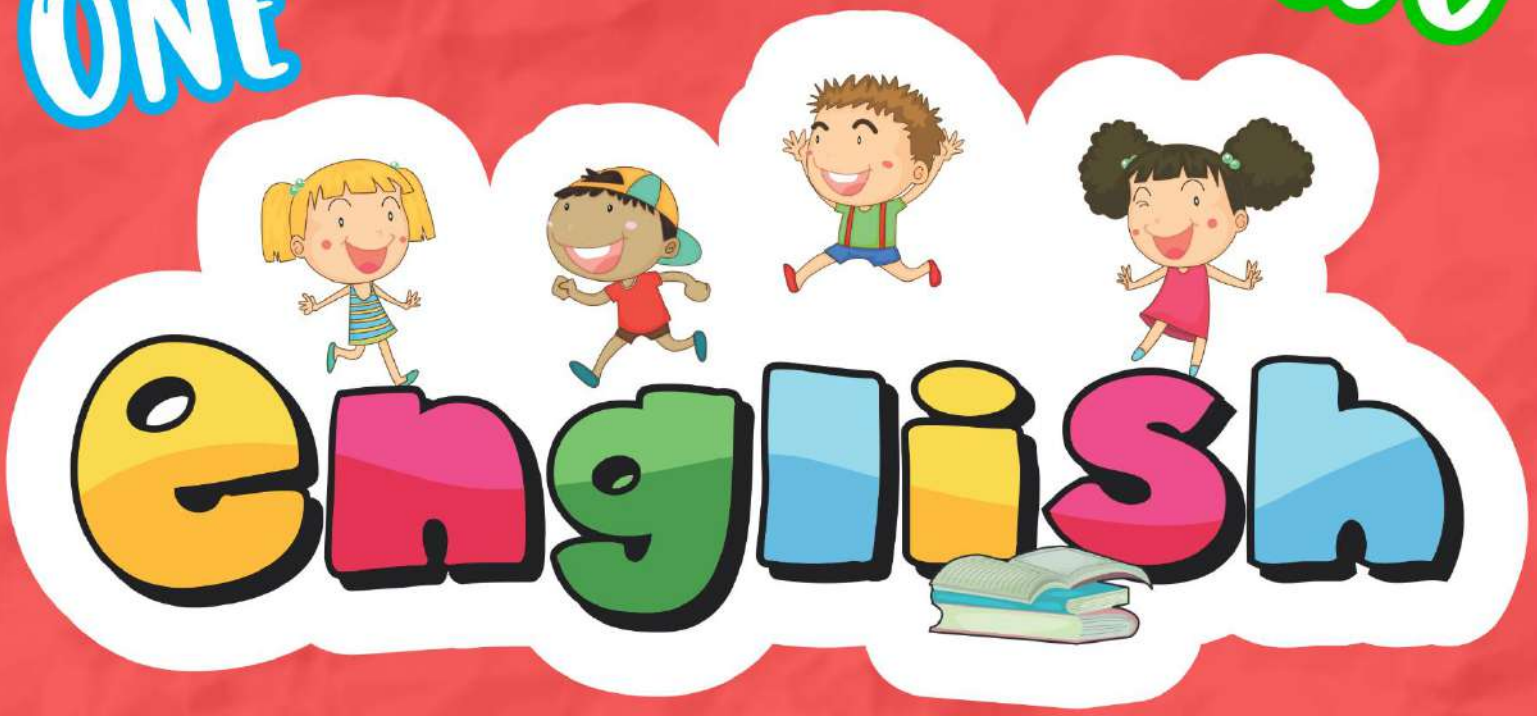

ONE

TWO

Nome:

Data: / /

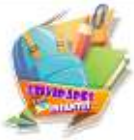

MOCHILINHA KIDS

LEIA O NOME DAS CORES EM INGLÊS:

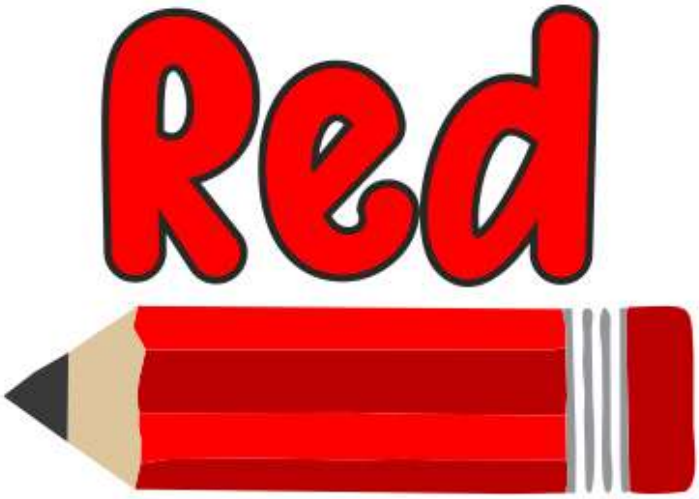

Pronúncia: réd

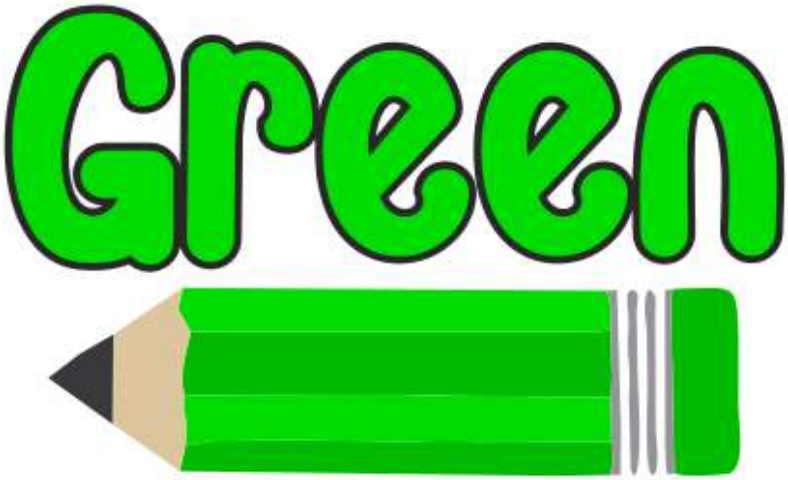

Pronúncia: grín

CALIGRAFIA

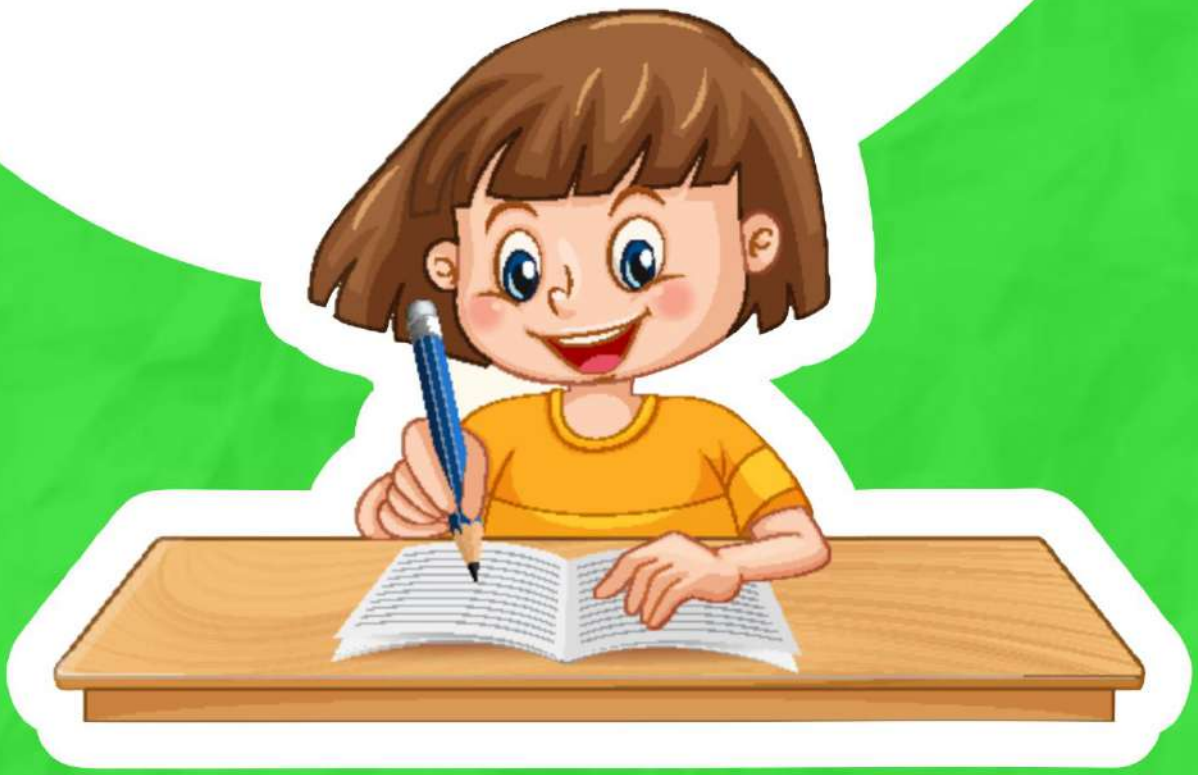

CALIGRAFIA

Nome:

Data: / /

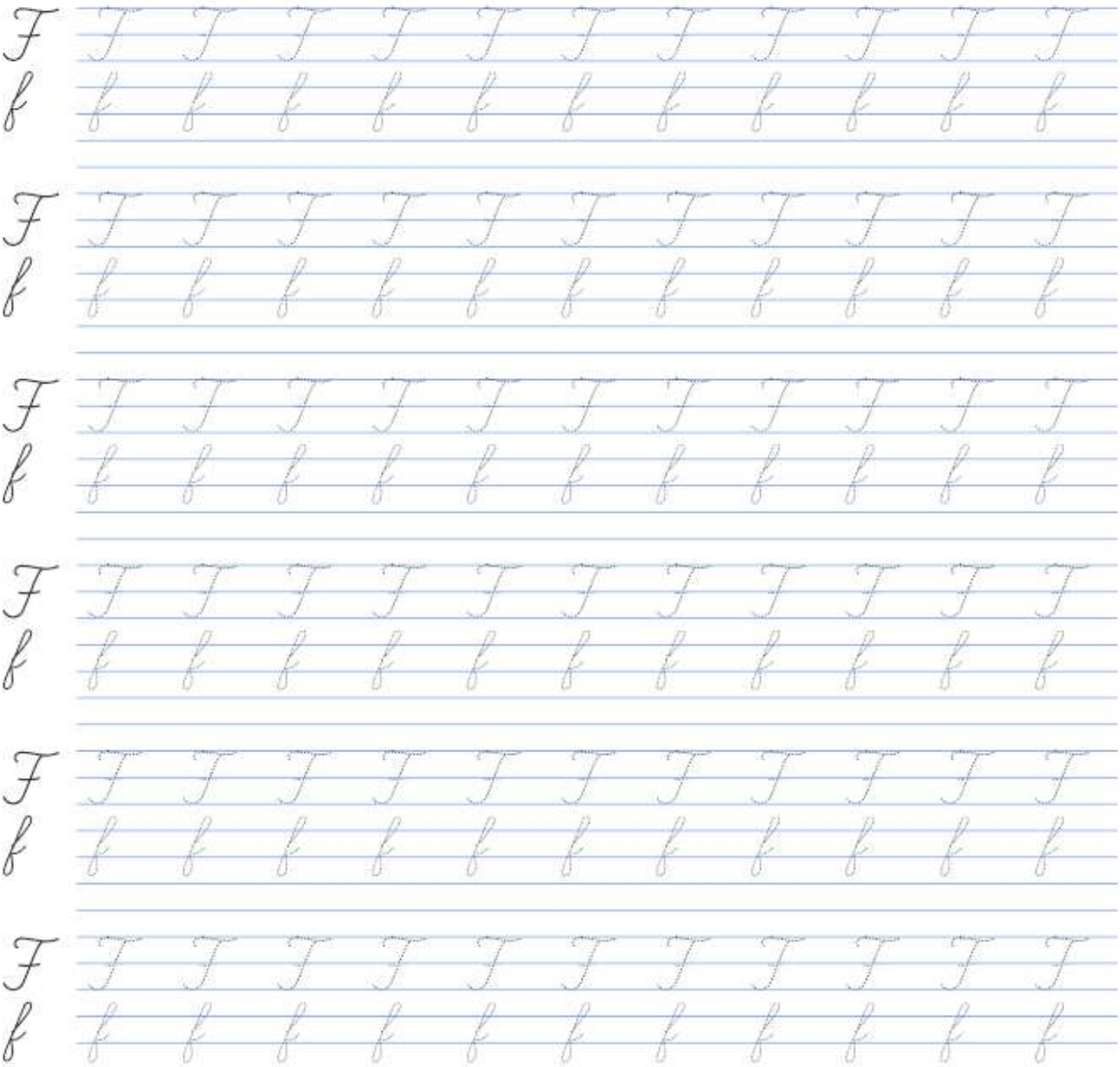

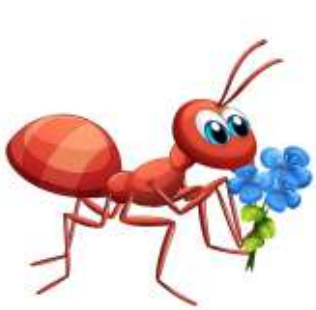

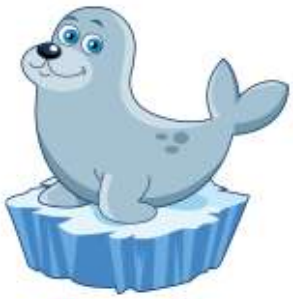

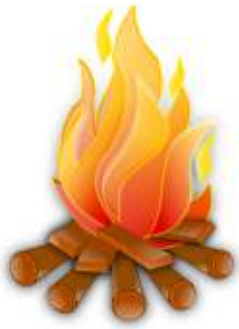

Cubra a consoante F, maiúscula e minúscula pontilhada:

COORDENAÇÃO MOTORA

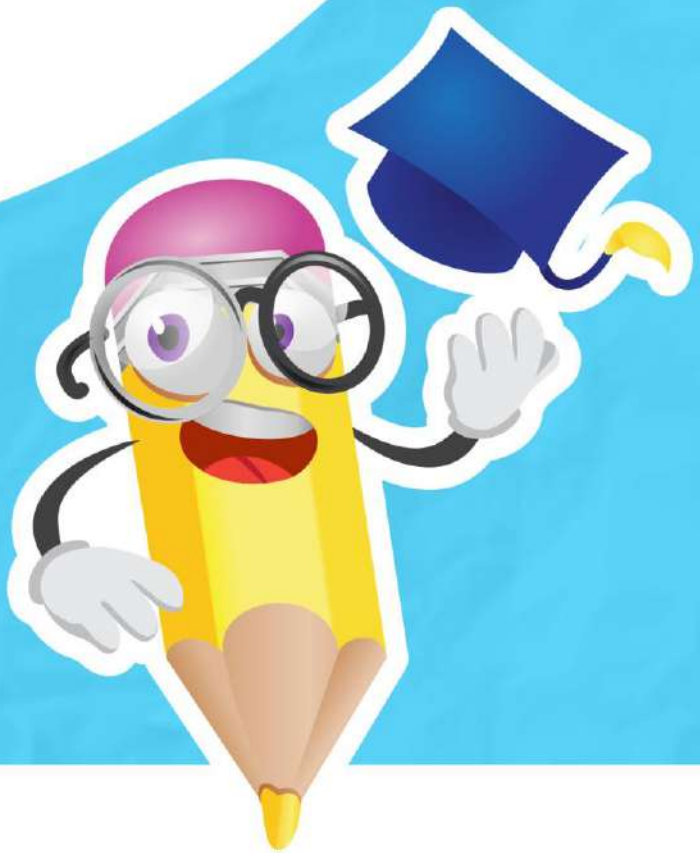

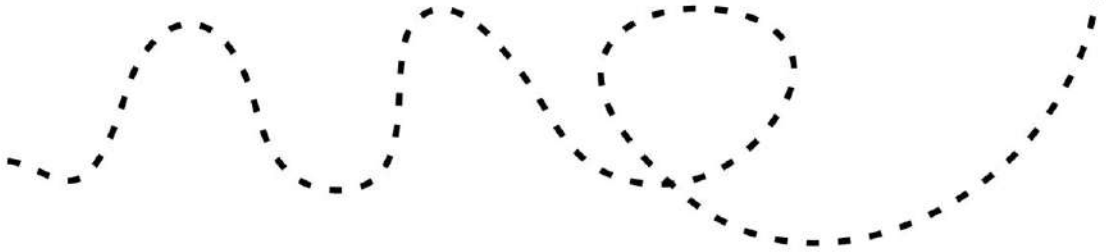

Nome:

Data: / /

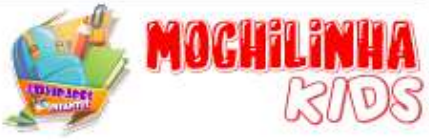

COMPLETE A FIGURA PONTILHADA E DEPOIS PINTE ELA.

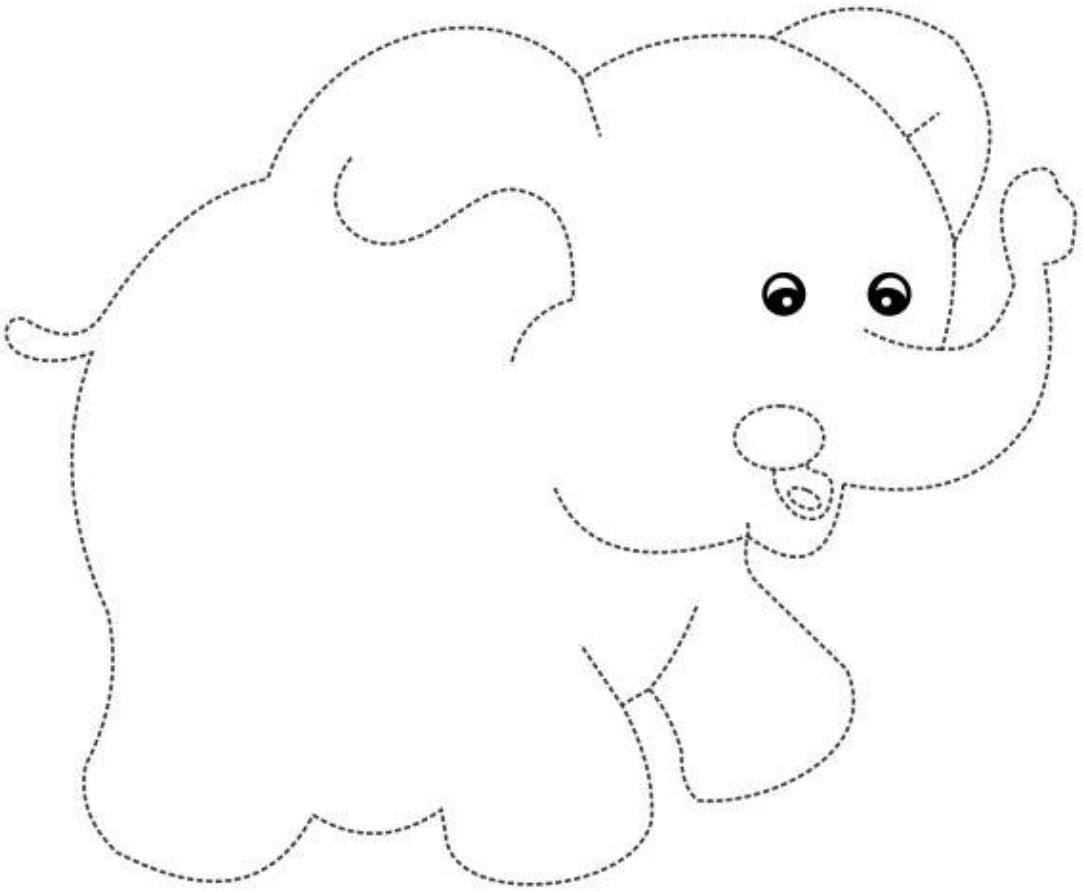

GOSTOU DO NOSSO E-BOOK DE ATIVIDADES?

ESSE PEQUENO E-BOOK FAZ PARTE DO NOSSO

KIT DE ATIVIDADES - MOCHILINHA KIDS

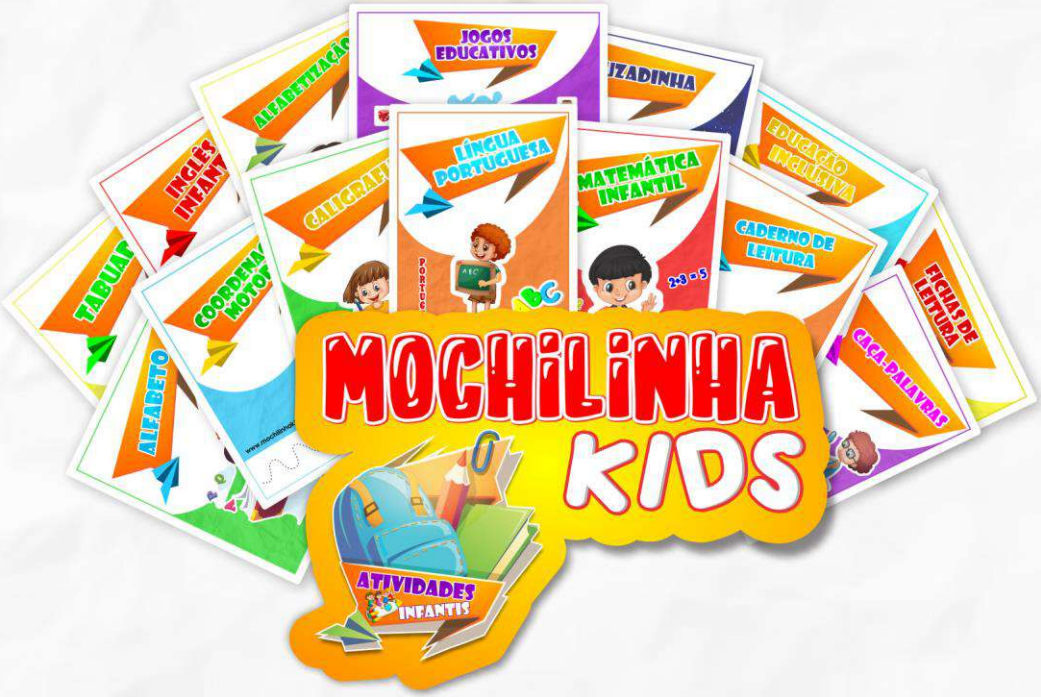

UM MATERIAL COMPLETO:

+ DE 600 ATIVIDADES + 1 ANO DE ATUALIZAÇÕES GRÁTIS
+ 5 BÔNUS EXCLUSIVOS + 70% DE DESCONTO HOJE

Quer saber mais?

CLIQUE AQUI